


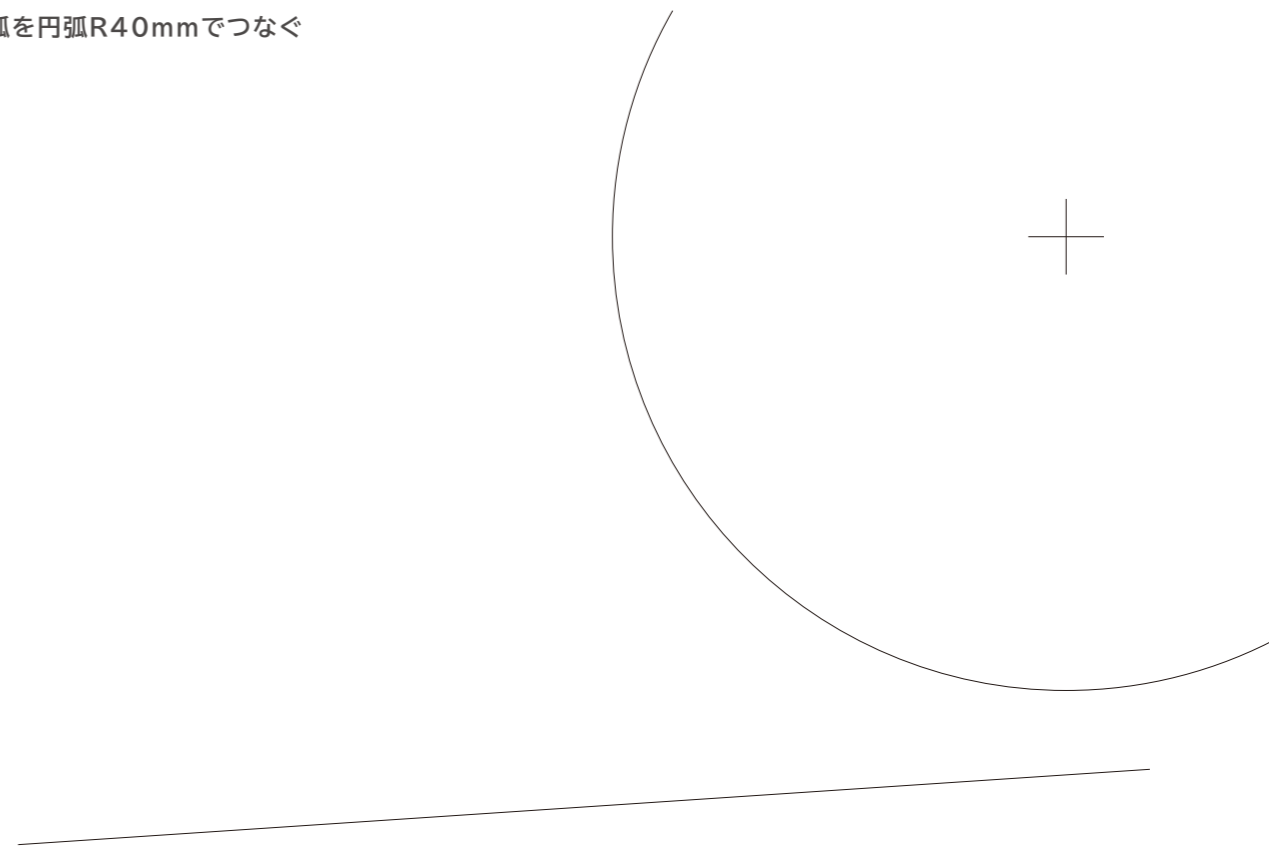
手書きによる図法・製図 課題① 直線と円弧の接続

直線どうし、直線と円弧、円弧どうしをそれぞれ指定する半径Rの円弧で滑らかにつなぎなさい。


① 2直線を円弧R30mmでつなぐ



② 直線と円弧を円弧R40mmでつなぐ



③ 円C1と円C2に内接する円弧Rを描く



④ 円C1と円C2に外接する円弧Rを描く

